# Mniej czy więcej? (1b)

Wiedząc, że w okienkach podana jest liczba elementów
w poszczególnych zbiorach, uzupełnij arkusz tak, by wszystko się zgadzało.
Pomiędzy zbiorami wstaw znak <, > lub =.

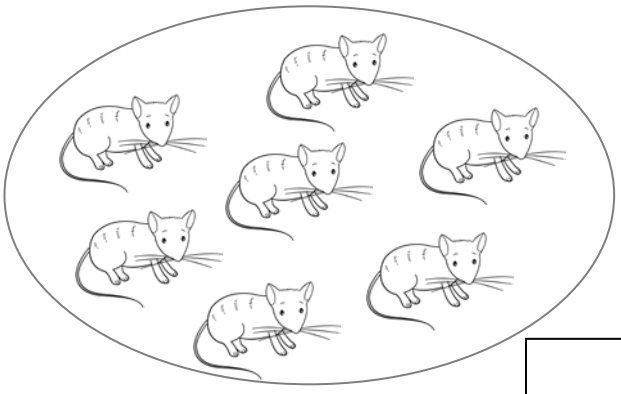

– – – –

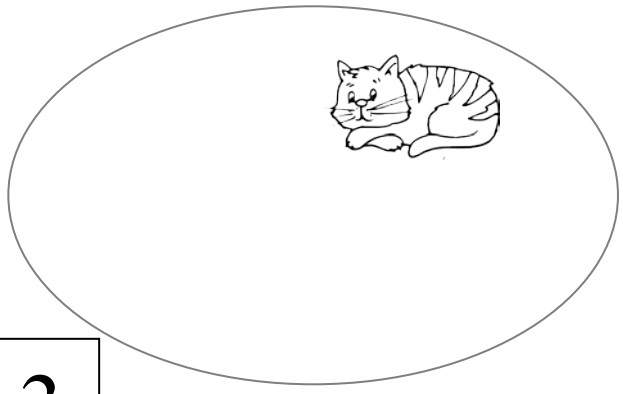

☐ 3

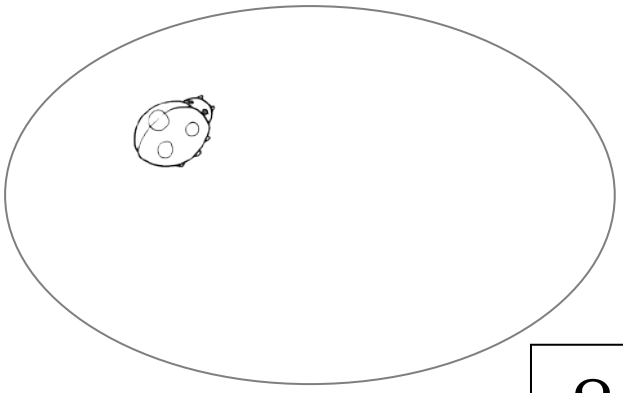

– – – –

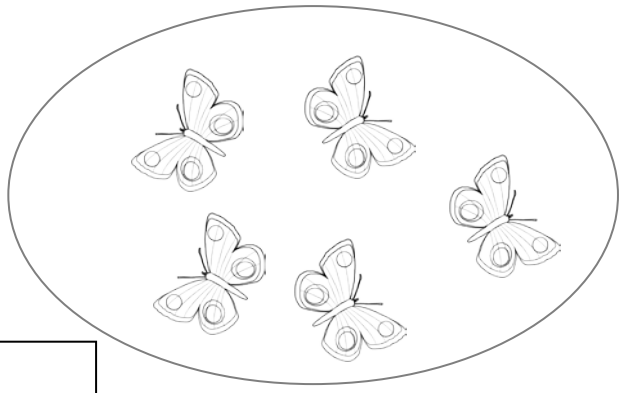

8 ☐

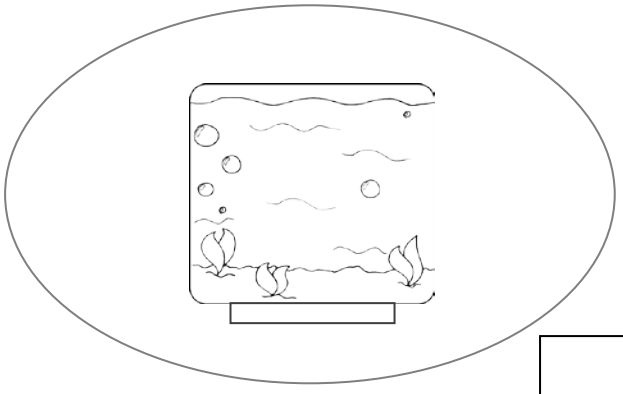

– – – –

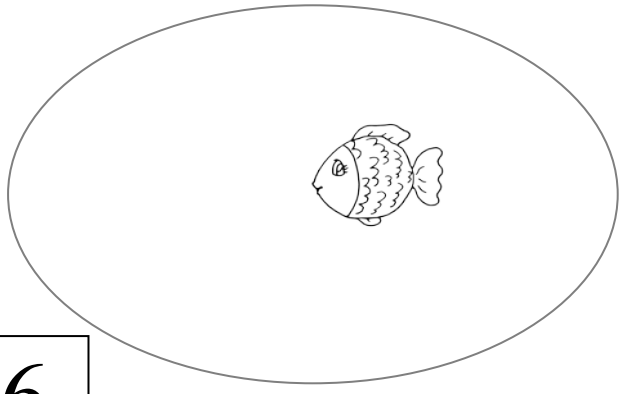

☐ 6

Copyright©SuperKid.pl